Exercice 3 : Constructions de panneaux

A. Complète chacune des figures ci-dessous pour que la ou les droites tracées en pointillées soient des axes de symétries.

B. Colorie chaque panneau obtenu en utilisant les bonnes couleurs !

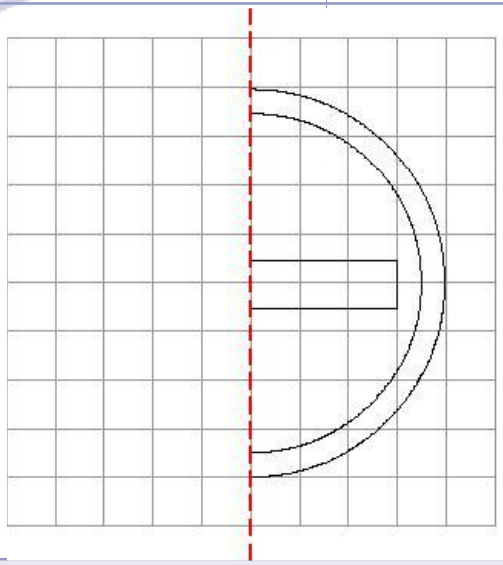

C. Indique à chaque fois la signification du panneau.

Signification du panneau :

.....

.....

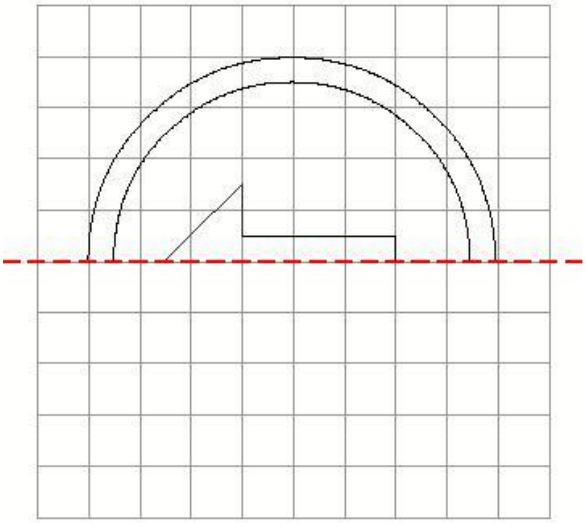

Signification du panneau :

.....

.....

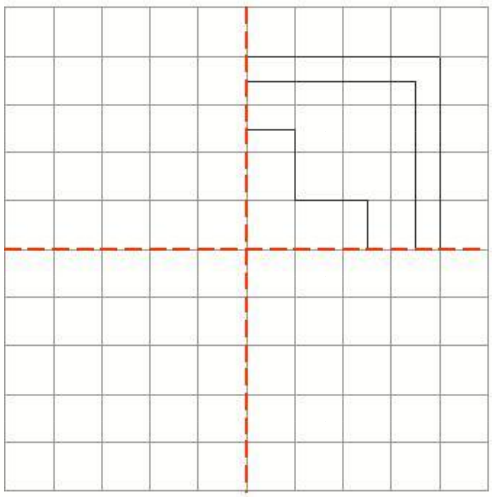

Signification du panneau :

.....

.....

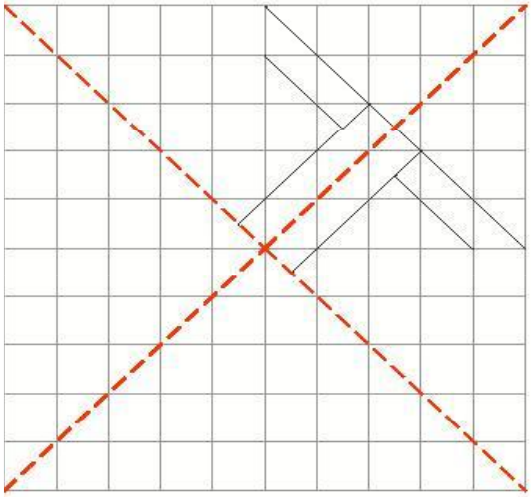

Signification du panneau :

.....

.....

Fiche de l'élève

© Ministère de l'Éducation nationale, de l'Enseignement supérieur et de la Recherche