Enigme 2 CE1

Étoiles cachées

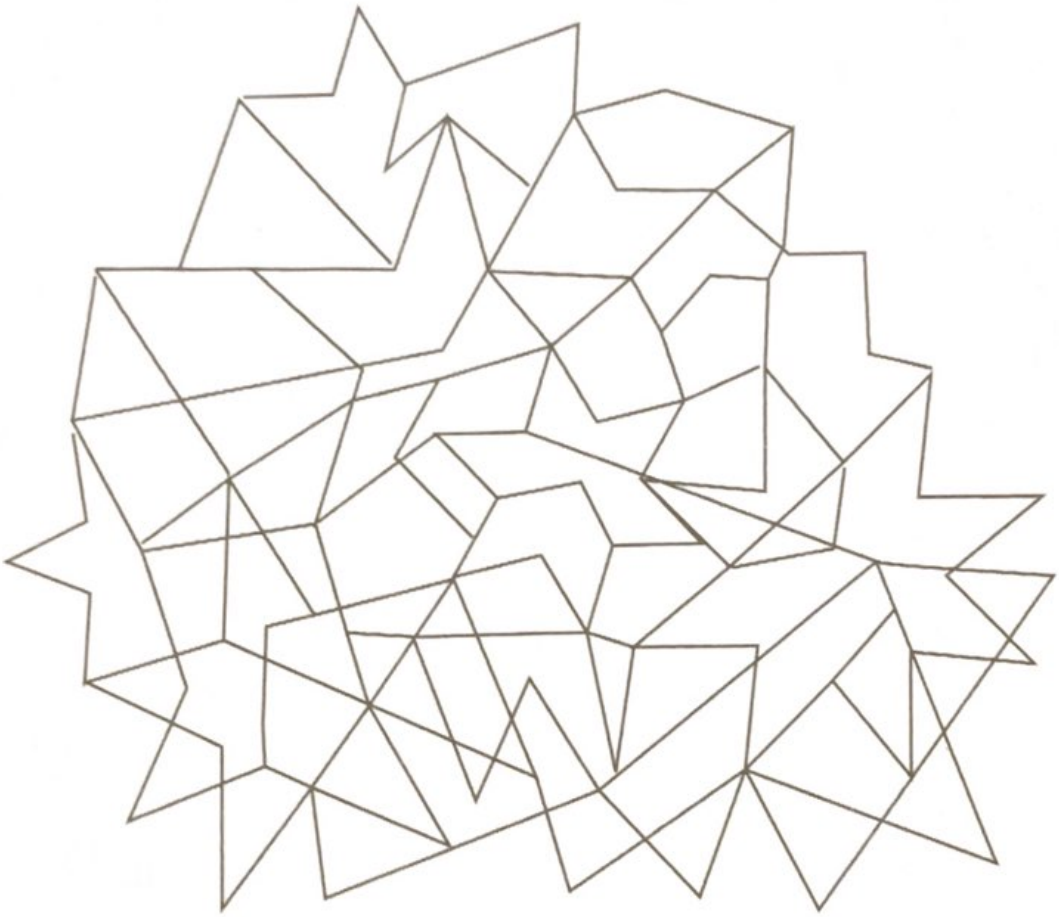

Combien d'étoiles régulières pouvez-vous trouver dans ce dessin ?

@ Maitresses Tout Terrain

Sources : 70 jeux pour supporter Noël en Famille. Editions Fleurus

Enigme 2 **Réponses** CE1

Étoiles cachées

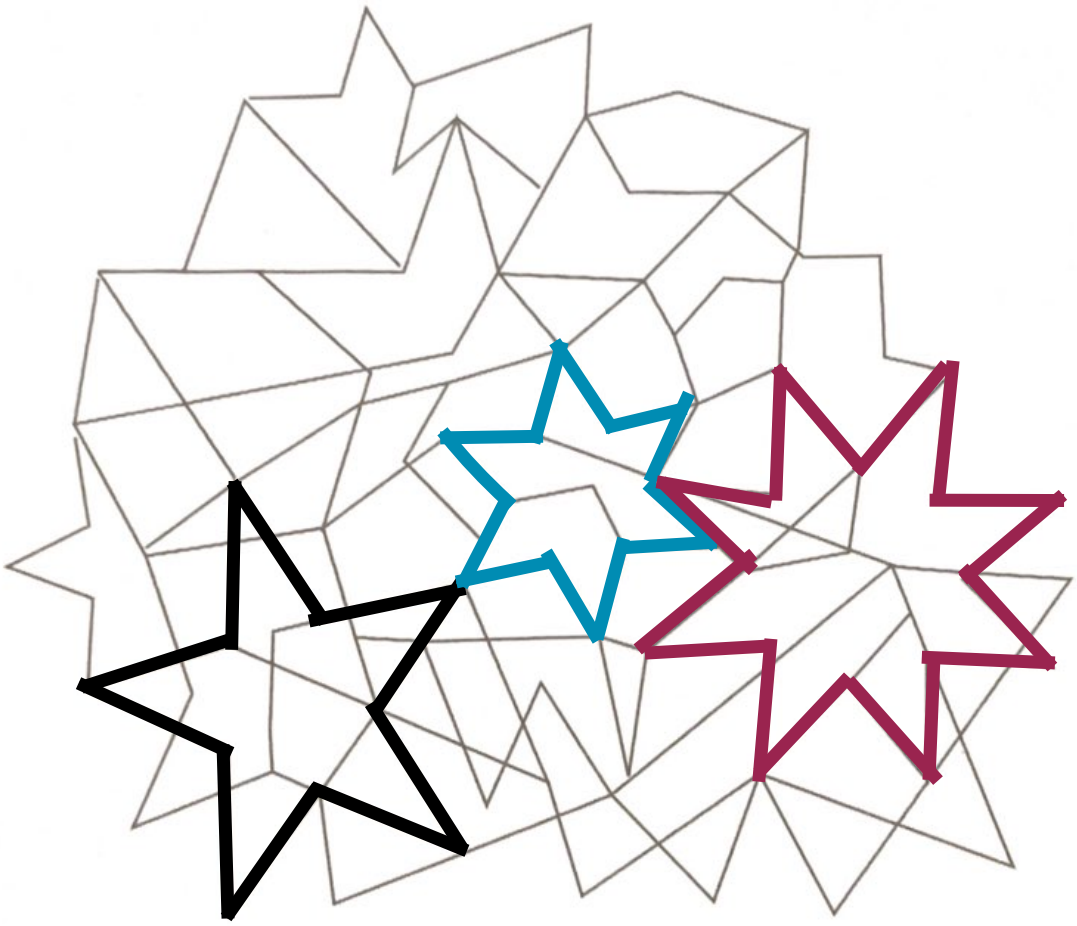

Combien d'étoiles régulières pouvez-vous trouver dans ce dessin ?

@ Maitresses Tout Terrain

Sources : 70 jeux pour supporter Noël en Famille. Editions Fleurus

Enigme 2

lune

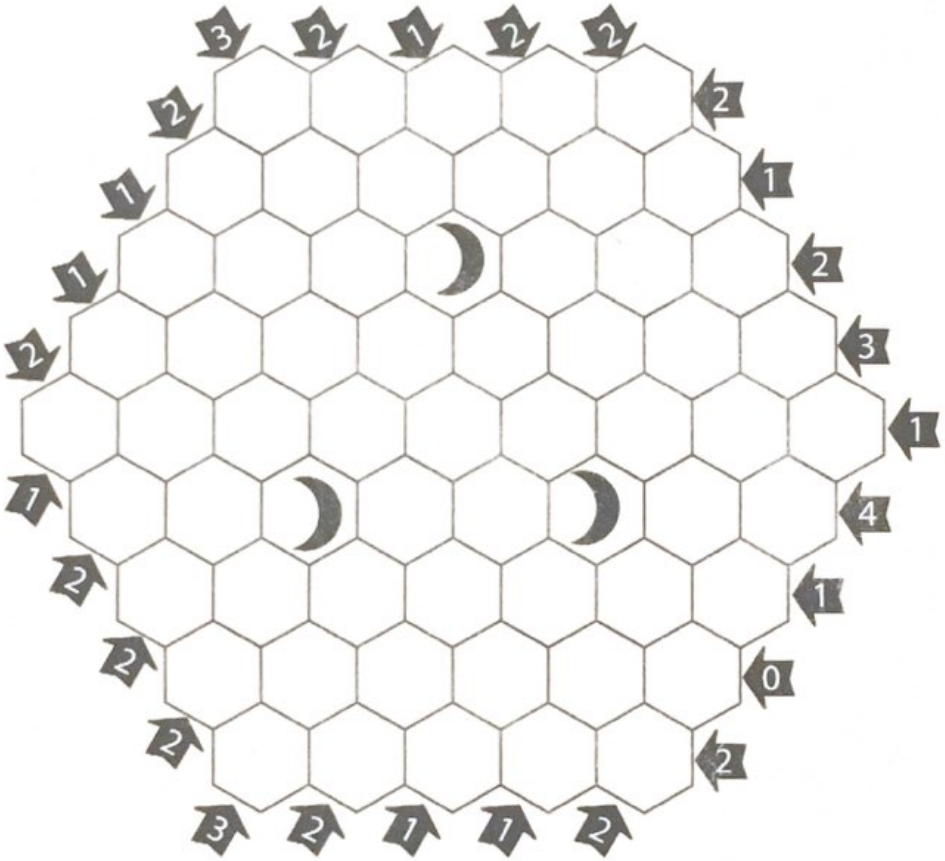

Dans le grand hexagone, nous savons qu'aucune Lune n'en côtoie une autre et que les chiffres dans les flèches indiquent le nombre de lunes qui se trouvent dans l'alignement correspondant. Les trois premières lunes sont placées.

Situez les autres !

⚠ 2 lunes ne peuvent pas se toucher

@MaitressesTout Terrain

Sources : 70 jeux pour affronter la nouvelle année. Ed. Fleurus

Réponses
étoile = emplacement des lunes

CM1

Enigme 2

lune

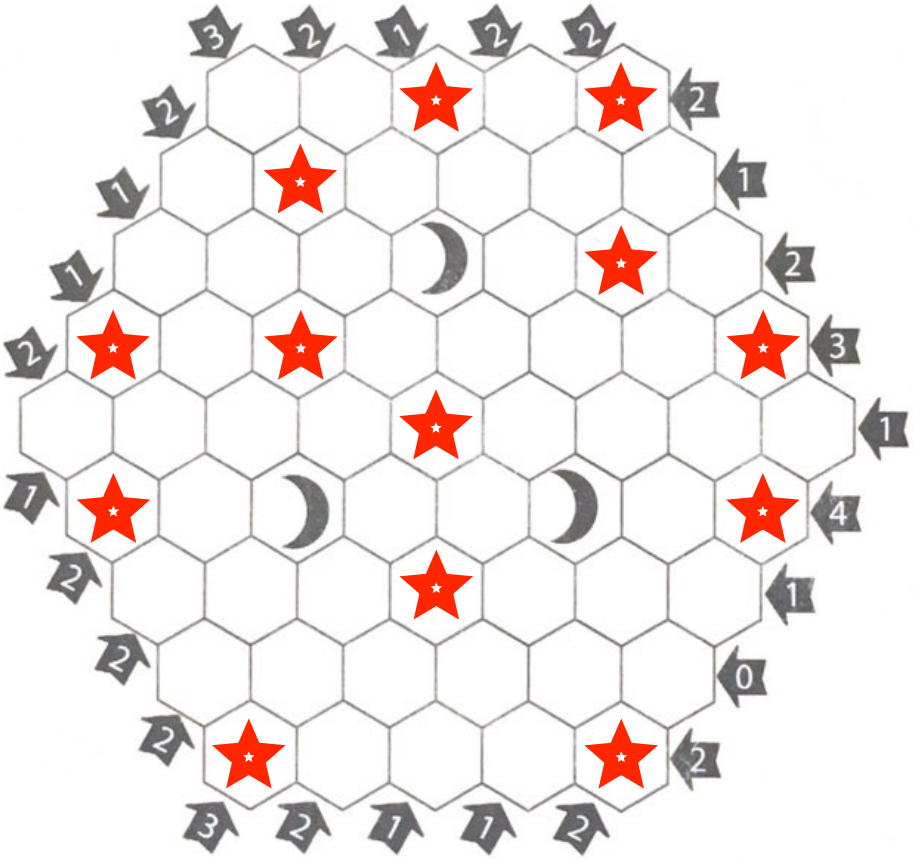

Dans le grand hexagone, nous savons qu'aucune Lune n'en côtoie une autre et que les chiffres dans les flèches indiquent le nombre de lunes qui se trouvent dans l'alignement correspondant. Les trois premières lunes sont placées.

Situez les autres !

⚠ 2 lunes ne peuvent pas se toucher

@MaitresseTout Terrain

Sources : 70 jeux pour affronter la nouvelle année. Ed. Fleurus