FICHE 52 TIGRE

1) Cliquer sur le menu *Affichage* puis cocher *Axes*.
Déplacer le repère affiché pour le centrer sur la page blanche.

2) Cliquer sur le menu *Option,* puis *Etiquetage, puis Tous les nouveaux objets*.

3) Placer le point A en tapant **A=(0,7)** dans la *zone de saisie*, puis en validant avec la touche *Entrée* .

4) Tracer le cercle de centre A et de rayon 10. Il se nomme c.

5) Placer le point B en tapant **B=(-6.5,0)** dans la *zone de saisie*.

6) Tracer le cercle de centre B et de rayon 10. Il se nomme d.

7) Activité 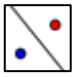 **Symétrie axiale** puis cliquer sur le cercle d, puis sur l'axe des ordonnées.
Le cercle d', symétrique du cercle d, est alors tracé.

8) Tracer le symétrique du cercle c par rapport à l'axe des abscisses. Il se nomme c'.

9) Placer les points C et D intersection des cercles c et c'.

10) Enlever l'affichage du cercle c.

11) Activer 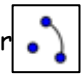 **Arc de cercle (centre-2points)** et cliquer sur A, sur D, puis sur C. L'arc de cercle de centre A et qui va de D à C est alors tracé. Il se nomme e.

12) Placer le point E intersection des cercles d' et c'.

13) Placer le point F intersection des cercles d et c'.

14) Placer le point A', symétrique de A par rapport à l'axe des abscisses.

15) Enlever l'affichage du cercle c'.

16) Tracer l'arc de cercle de centre A', qui va de E à F. Il se nomme f.

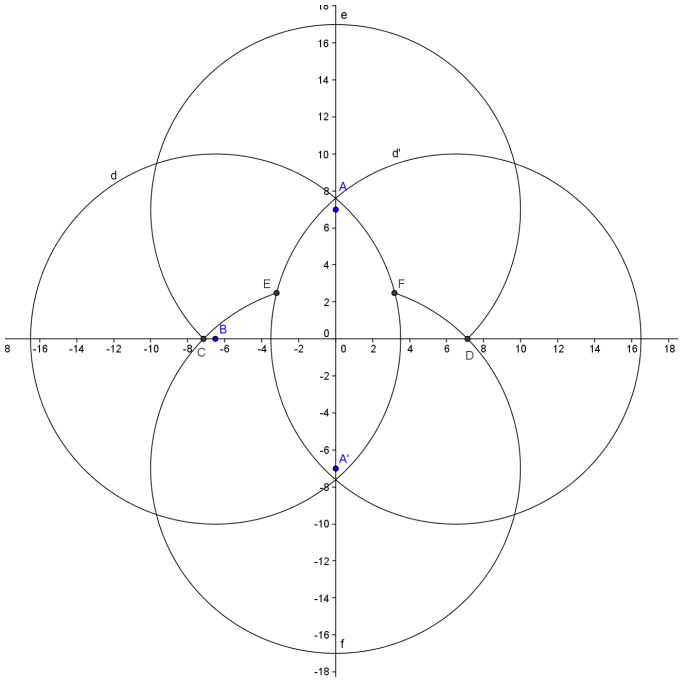

A cette étape, la figure est comme ci-contre.

17) Placer le point G=(-3.5,-0.5).

18) Tracer le cercle de centre G et de rayon 13.5. Il se nomme g.

19) Placer le point H intersection du cercle g et de l'arc de cercle e.

20) Placer le point I intersection du cercle g et de l'arc de cercle f.

21) Enlever l'affichage du cercle g.

22) Tracer l'arc de cercle de centre G, qui va de H à I. Il se nomme h.

23) Tracer le symétrique de l'arc de cercle h par rapport à l'axe des ordonnées. Il se nomme h'.

24) Placer le point J=(-11,12).

25) Tracer le cercle de centre J et de rayon 7. Il se nomme k.

26) Placer le point K intersection du cercle k et de l'arc de cercle e.

27) Placer le point L intersection du cercle k et de l'arc de cercle h.

28) Enlever l'affichage du cercle k.

29) Tracer l'arc de cercle de centre J, qui va de K à L. Il se nomme p.

30) Placer le point M=(-12.5,12).

31) Tracer le cercle de centre M et de rayon 6.5. Il se nomme q.

32) Placer le point N intersection du cercle q et de l'arc de cercle e.

33) Placer le point O intersection du cercle q et de l'arc de cercle p.

34) Enlever l'affichage du cercle q.

35) Tracer l'arc de cercle de centre M, qui va de N à O. Il se nomme r.

36) Tracer le symétrique de l'arc de cercle r par rapport à l'axe des ordonnées. Il se nomme r'.

37) Tracer le symétrique de l'arc de cercle p par rapport à l'axe des ordonnées. Il se nomme p'.

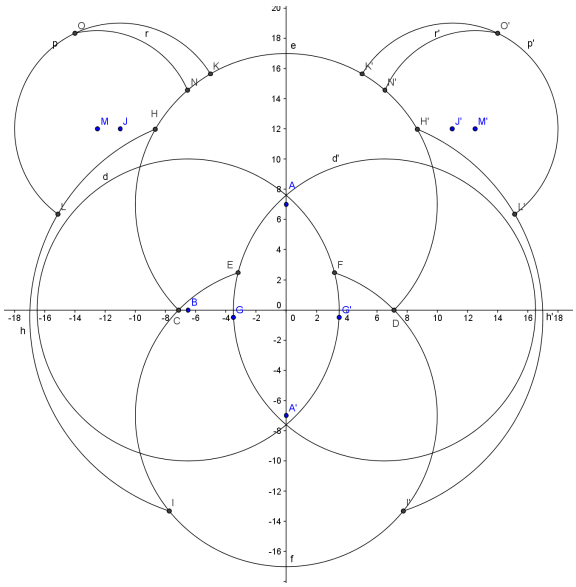

A cette étape, la figure est comme ci-contre.

38) Placer le point P=(0,11).

39) Tracer le cercle de centre P qui passe par E. Il se nomme s.

40) Placer le point Q=(-6,1).

41) Tracer le cercle de centre Q et de rayon 7.5. Il se nomme t.

42) Placer le point R intersection des cercles t et s.

43) Placer le point S intersection des cercles t et d'.

44) Enlever l'affichage du cercle t.

45) Tracer l'arc de cercle de centre Q, qui va de S à R. Il se nomme c_1.

46) Tracer le symétrique de l'arc de cercle c_1 par rapport à l'axe des ordonnées. Il se nomme d_1.

47) Placer le point T=(0,14).

48) Tracer le cercle de centre T et de rayon 9.1. Il se nomme e_1.

49) Placer le point U intersection du cercle e_1 et de l'arc de cercle c_1.

50) Placer le point V intersection des cercles d' et e_1.

51) Enlever l'affichage du cercle e_1.

52) Tracer l'arc de cercle de centre T, qui va de U à V. Il se nomme f_1.

53) Tracer le symétrique de l'arc de cercle f_1 par rapport à l'axe des ordonnées. Il se nomme g_1.

54) Placer le point Z intersection des cercles d et s.

55) Enlever l'affichage du cercle s.

56) Tracer l'arc de cercle de centre P, qui va de Z à E. Il se nomme h_1.

57) Tracer le symétrique de l'arc de cercle h_1 par rapport à l'axe des ordonnées. Il se nomme k_1.

58) Placer le point A_1 en tapant **A_1=(-4,7)** dans la *zone de saisie*.

59) Tracer le cercle de centre A_1 et de rayon 1.

60) Tracer le symétrique de ce cercle par rapport à l'axe des ordonnées.

61) Placer les point B_1=(0,-17), C_1=(0,-15), D_1=(0,-13), E_1=(-5,-8), F_1=(-6,-7), G_1=(-9,-7), H_1=(-13,-17), I_1=(-10,-17) et J_1=(-5,-18).

62) Tracer l'arc de cercle de centre B_1, qui va de G_1 à H_1.

63) Tracer l'arc de cercle de centre C_1, qui va de F_1 à I_1.

64) Tracer l'arc de cercle de centre D_1, qui va de E_1 à J_1.

65) Tracer les symétriques de ces trois arcs de cercle par rapport à l'axe des ordonnées.

66) Terminer par enlever l'affichage des points, des étiquettes et des axes.

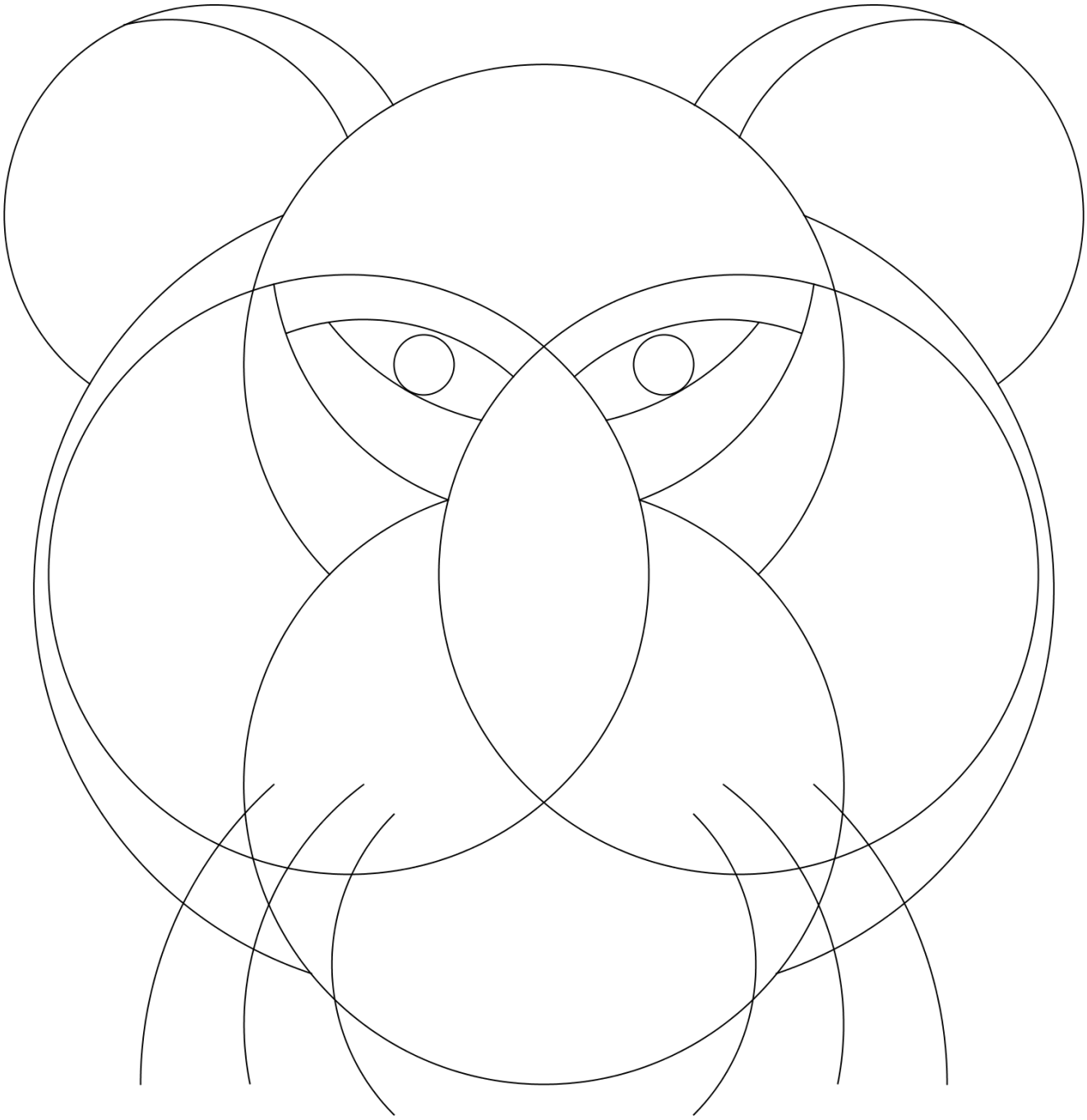

A cette dernière étape, la figure est comme ci-dessous.