CM1

# Je fais le point (5)

## Lecture et constructions de graphiques

**1**

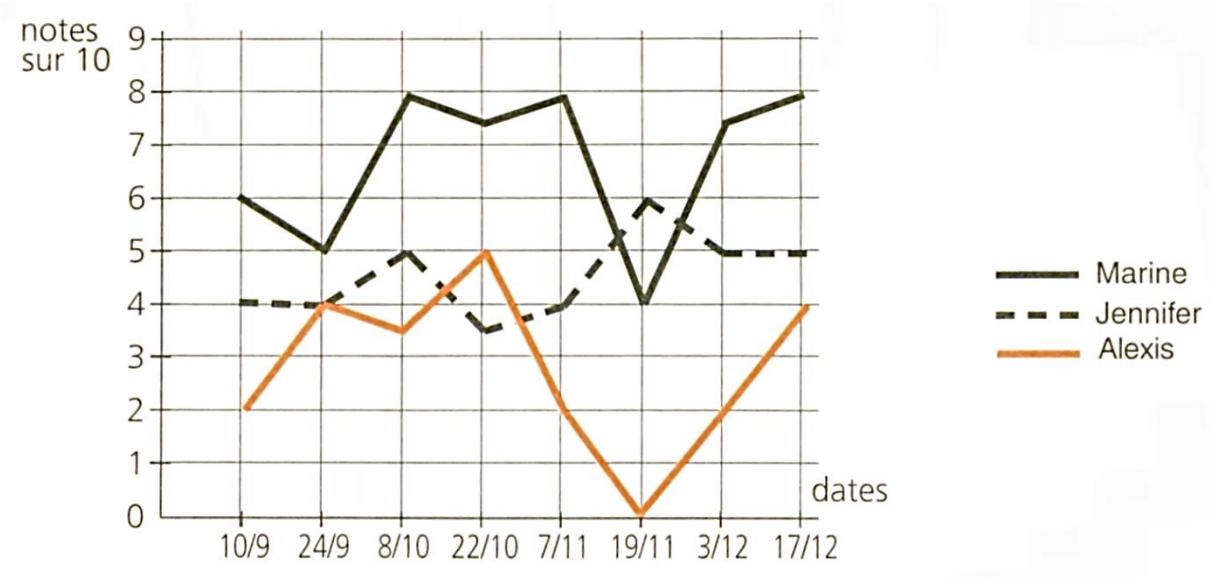

Trois élèves de CM1 ont relevé leurs notes de dictée du premier trimestre et ont établi le graphique ci-dessous.

1) Quelle note Jennifer a-t-elle obtenue à la dictée du 22 octobre ? _____

2) Le 3 décembre, combien de points séparaient la note d'Alexis de celle de Marine ? _____

3) A quelle(s) date(s) des élèves ont-ils obtenu la même note ? _____

4) Quelle élève a obtenu la meilleure note le 19 novembre ? _____

5) Quel est l'élève qui a le plus petit écart entre sa meilleure et sa moins bonne note ?

_____

**2**

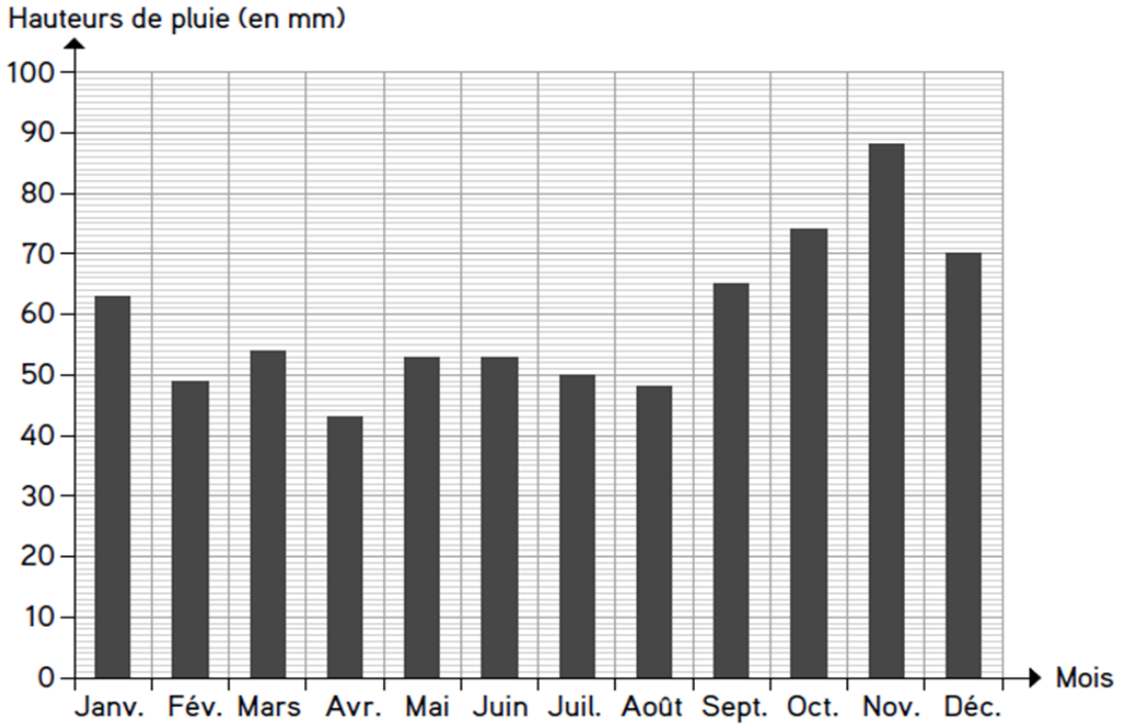

Voici les hauteurs de pluie au Havre relevées au cours de l'année.

CM1

# Je fais le point (5) – suite 1

## Lecture et construction de graphiques et symétrie

Quelle grandeur est portée sur l'axe vertical ? _____

Quel est le mois le plus pluvieux ? _____

Quel est le mois le moins pluvieux ? _____

Quels sont les mois où la hauteur de pluie est supérieure à 60 mm ?

_____

**3**

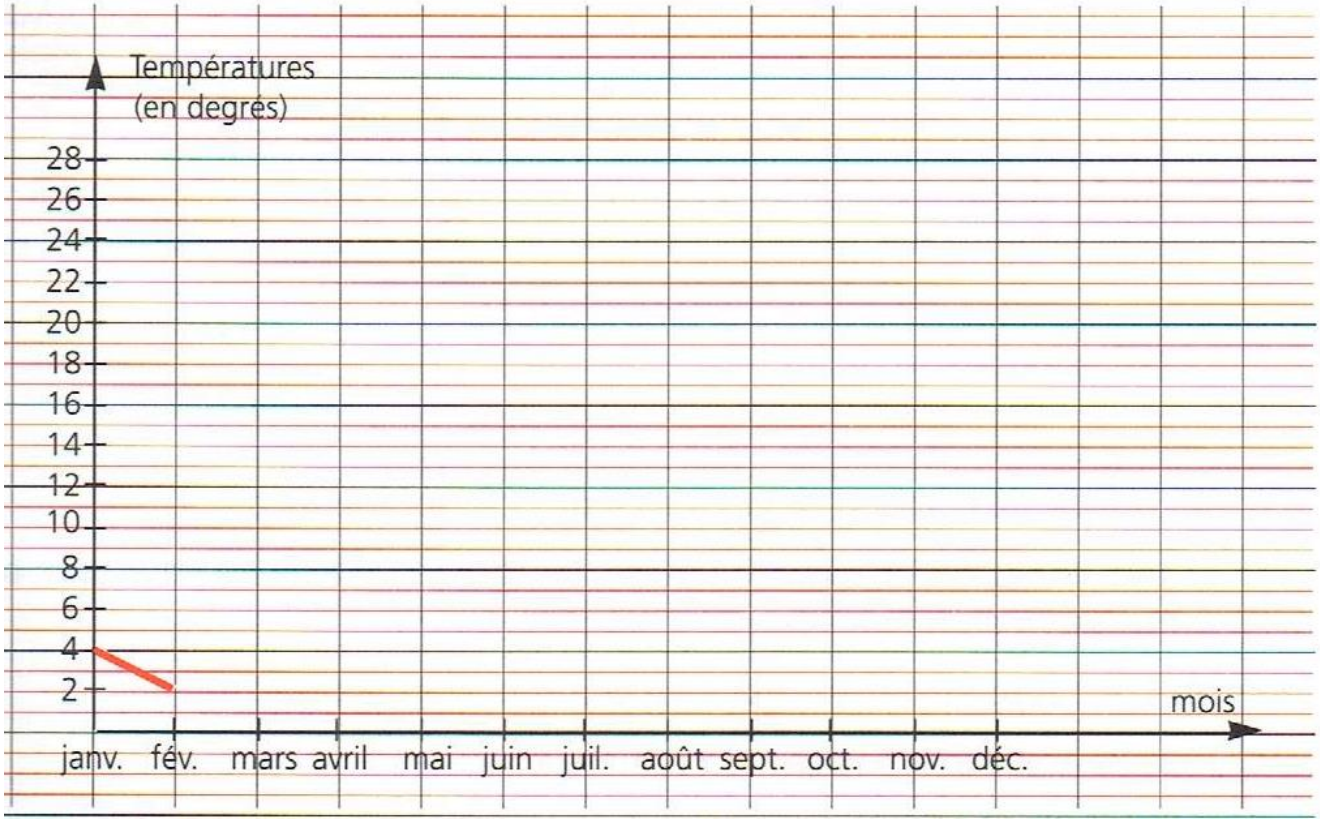

Trace sur le graphique la courbe de température de l'année.

| janv. | fév. | mars | avril | mai | juin | juil. | août | sept. | oct. | nov. | déc. |
|---|---|---|---|---|---|---|---|---|---|---|---|
| 4° | 2° | 5° | 7° | 12° | 18° | 23° | 24° | 19° | 14° | 7° | 5° |

**4**

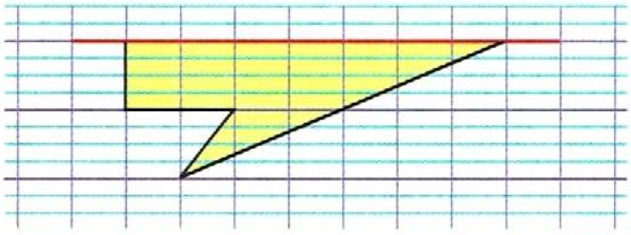

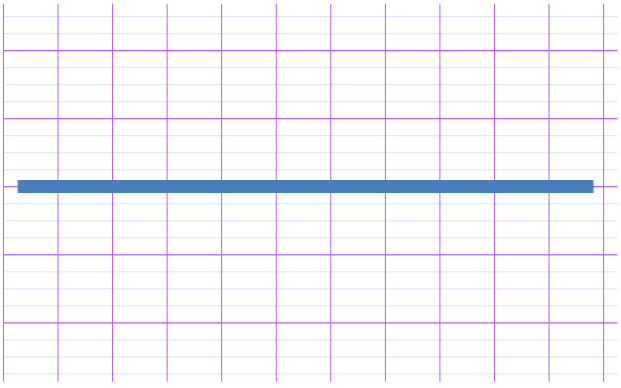

Reproduis cette figure et complète-la par symétrie.

CM1

# Je fais le point (5) – suite 2

## Lecture et construction de graphiques et symétrie

**5**

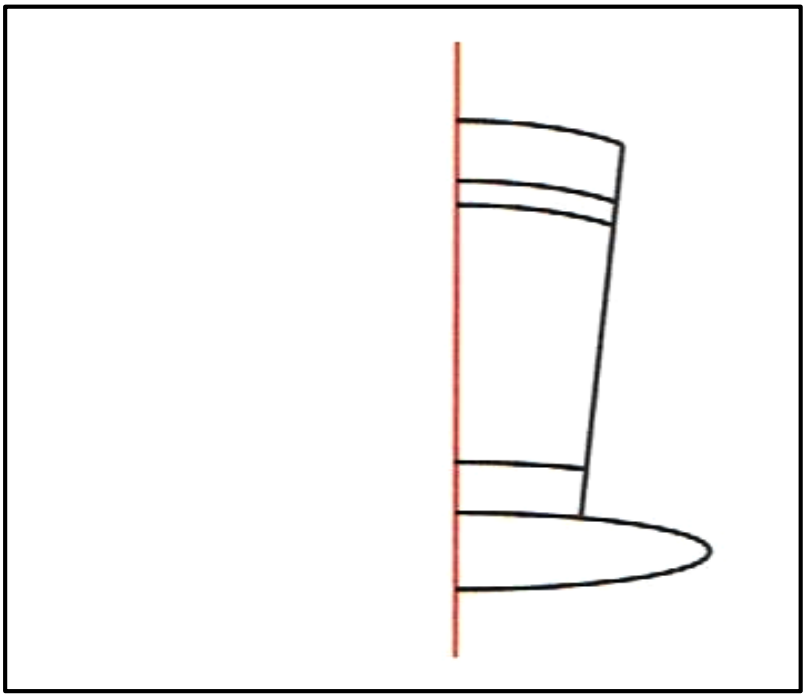

Décalque cette figure puis complète-la par symétrie

**6**

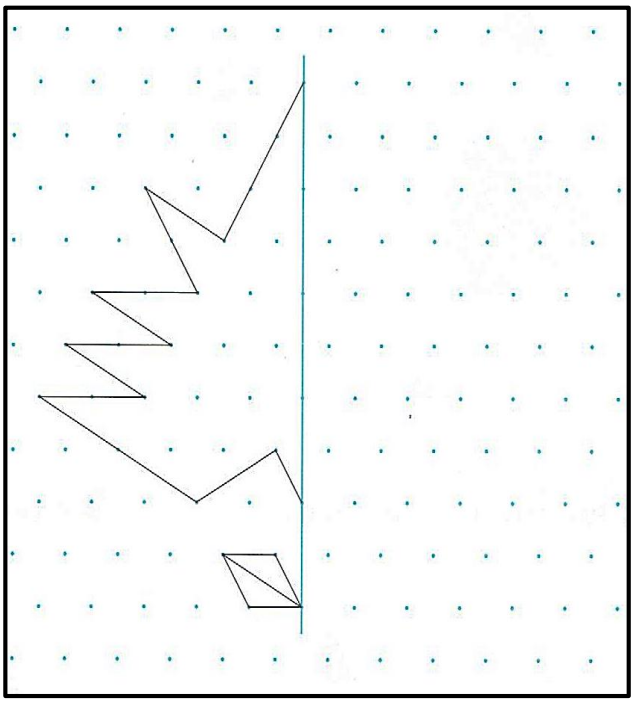

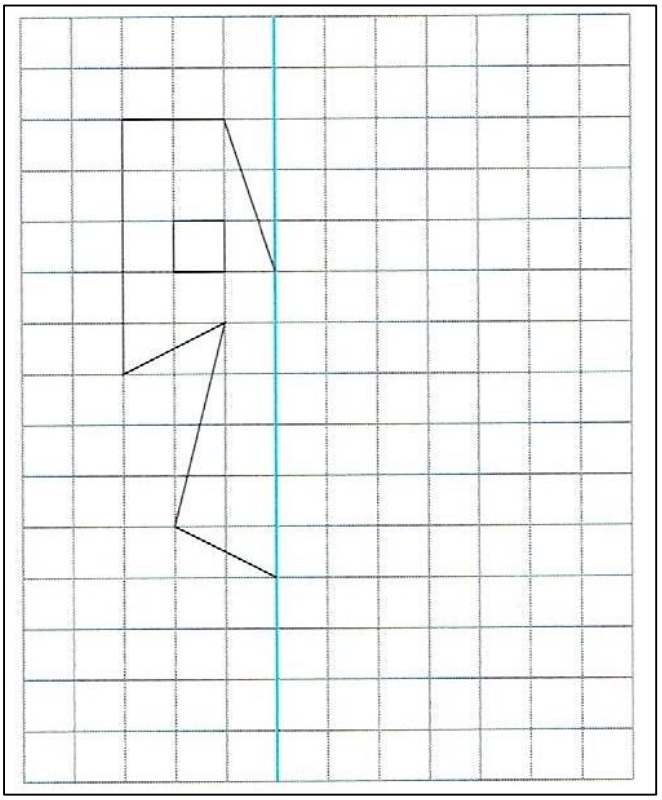

Complète ces figures par symétrie