CLASSE CE1

Mesure de masse

Pesées avec les unités de masse

CHERCHER MODELISER REPRESENTER RAISONNER CALCULER COMMUNIQUER

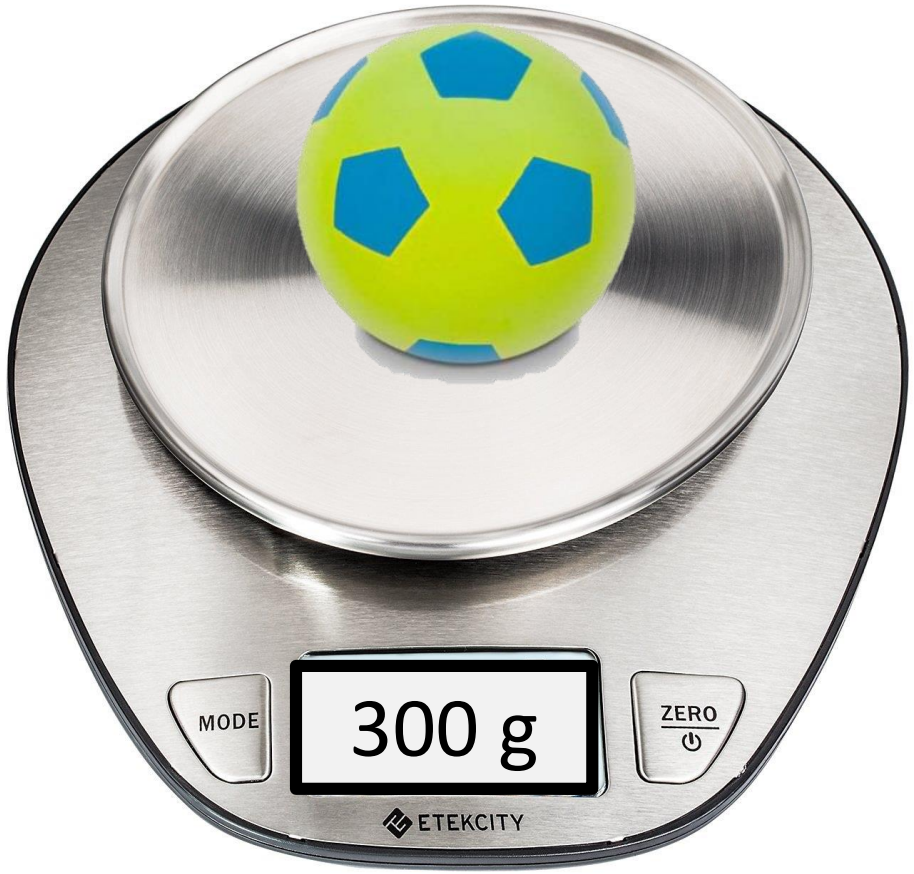

Quel est la masse du ballon ?

Le ballon pèse 300 g.

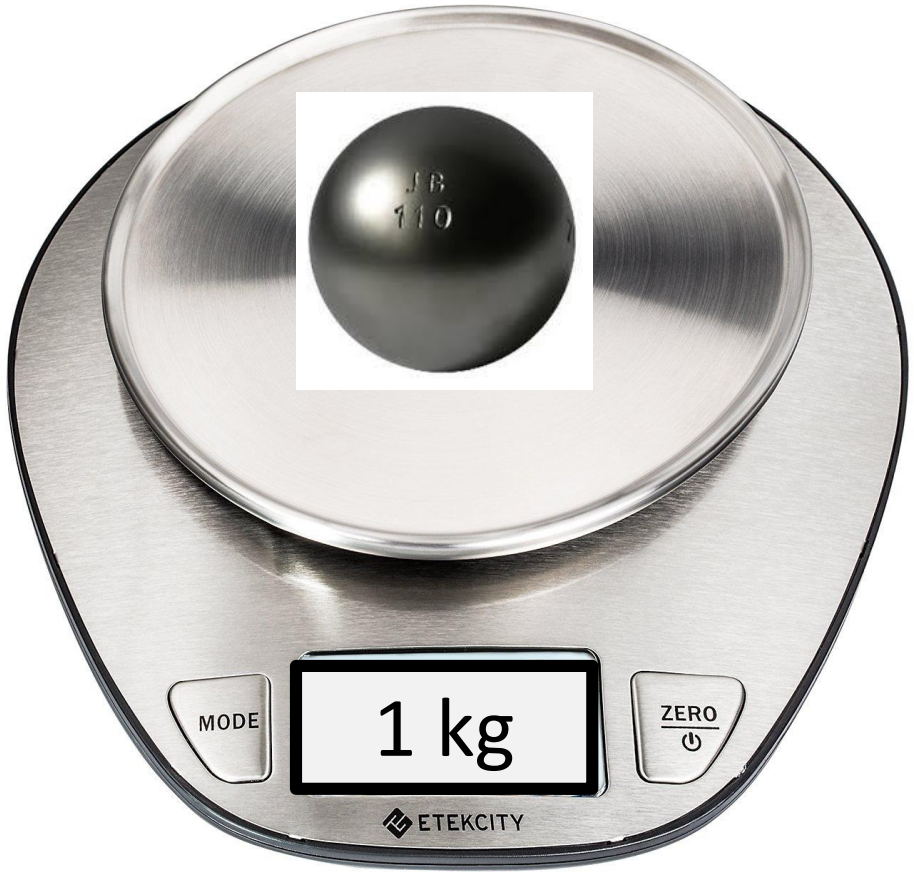

Quel est la masse de la boule ?

La boule pèse 1 kg.

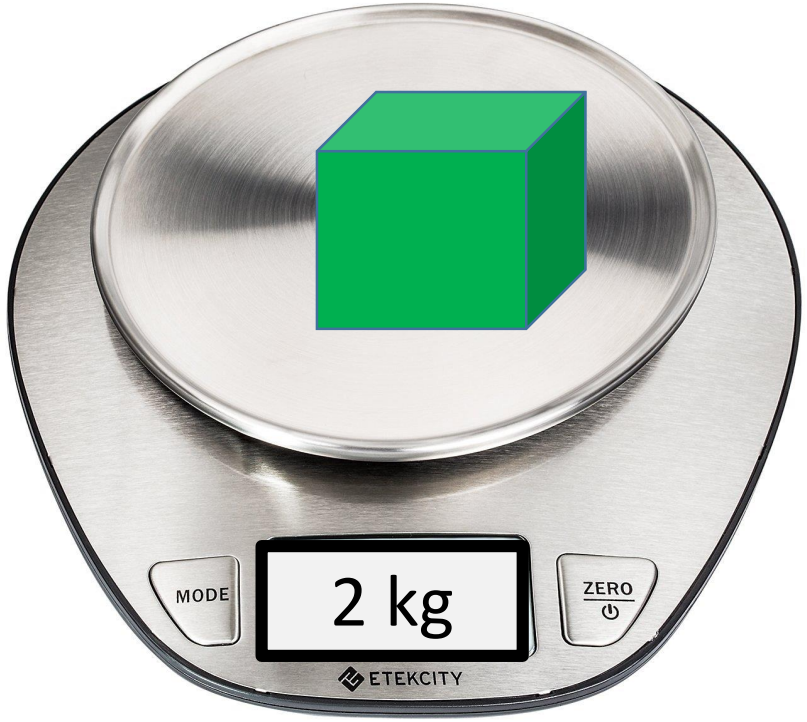

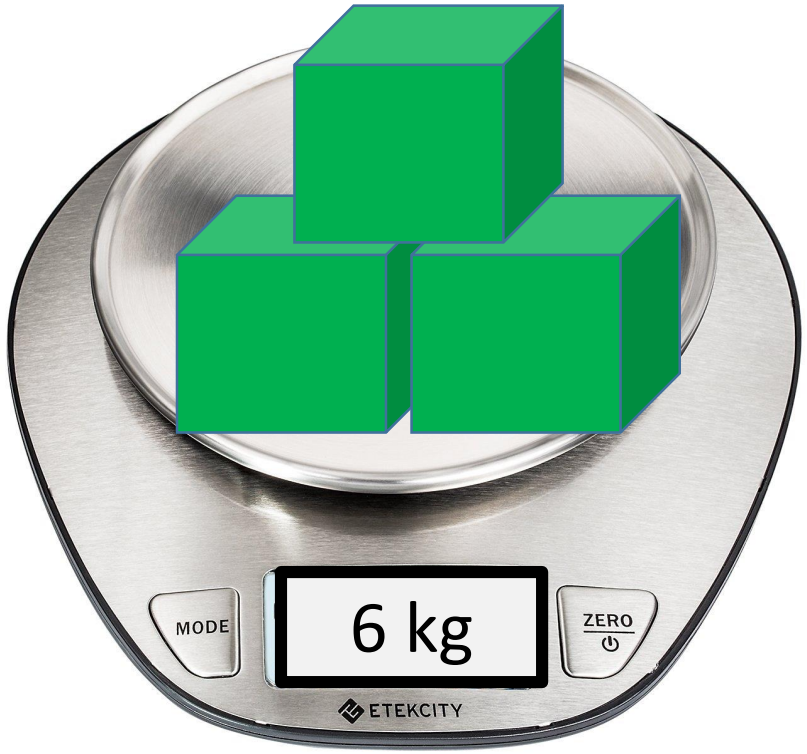

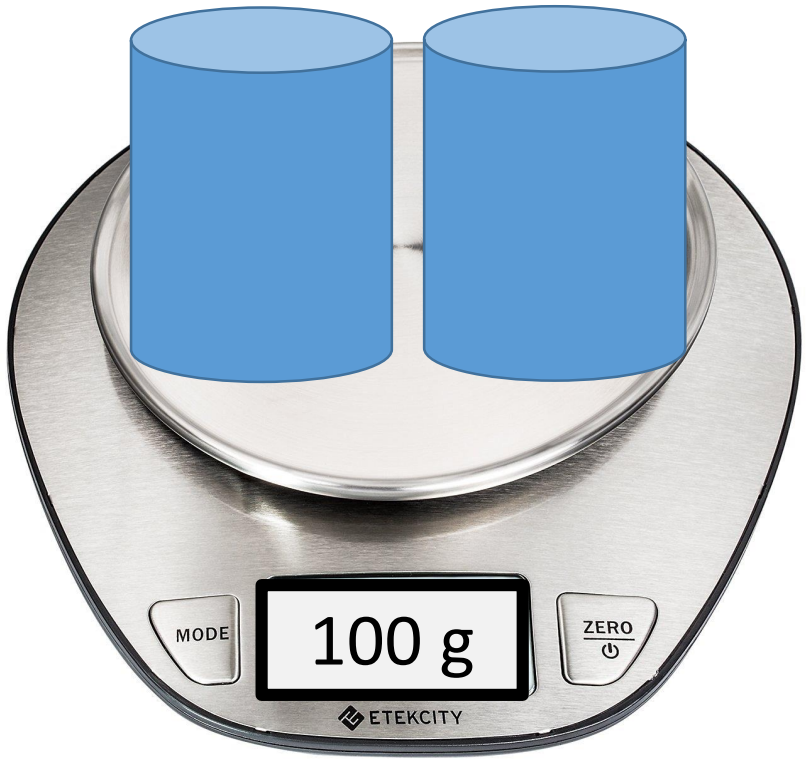

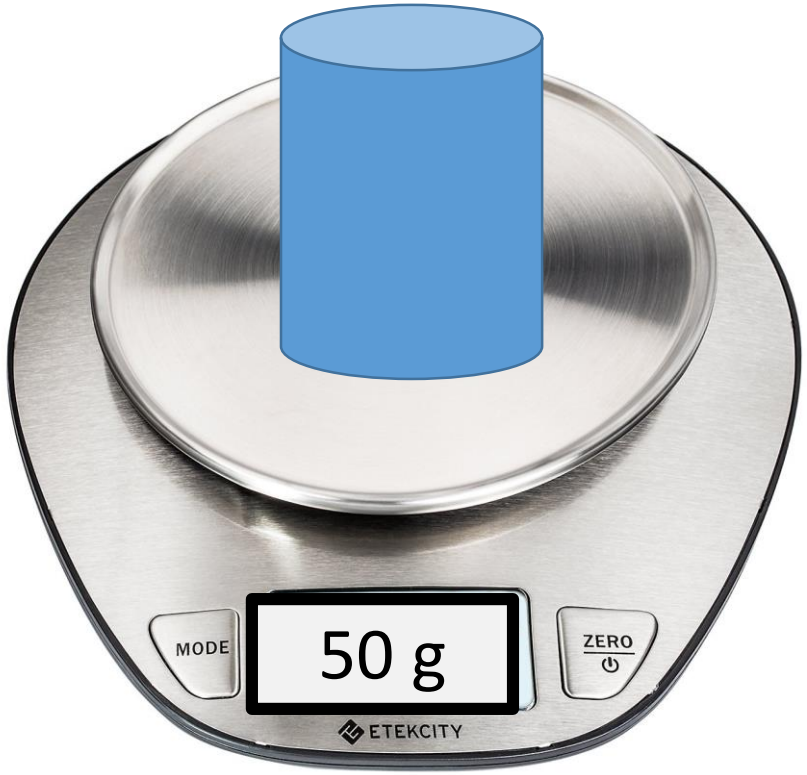

Quel est la masse en kg de 3 cubes ?

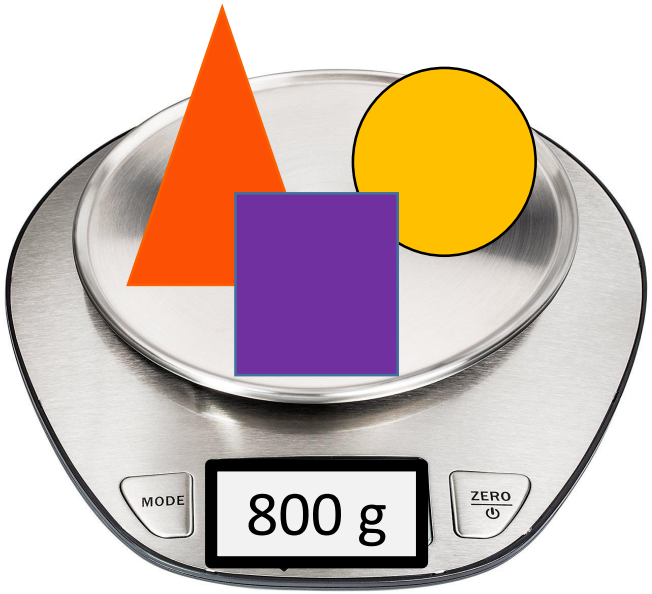

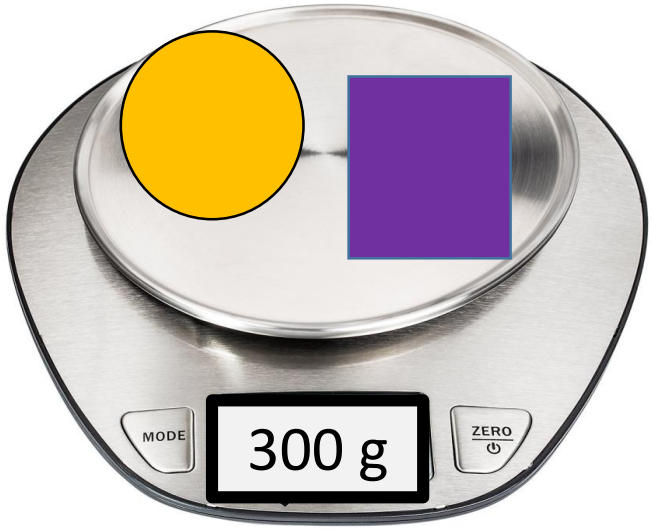

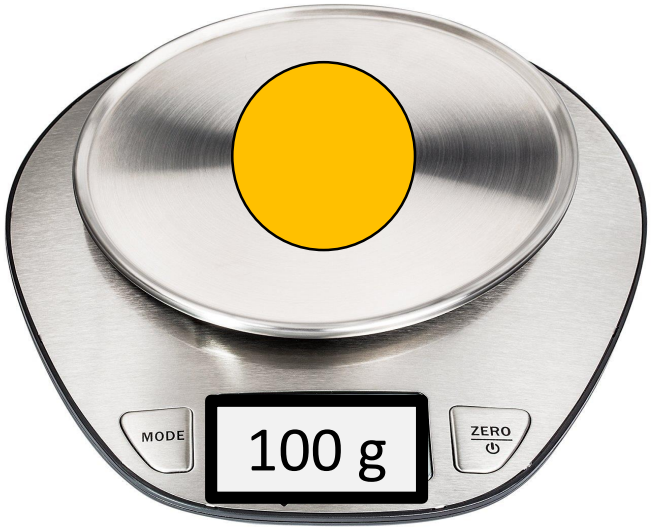

Quel est la masse d’un cylindre ?

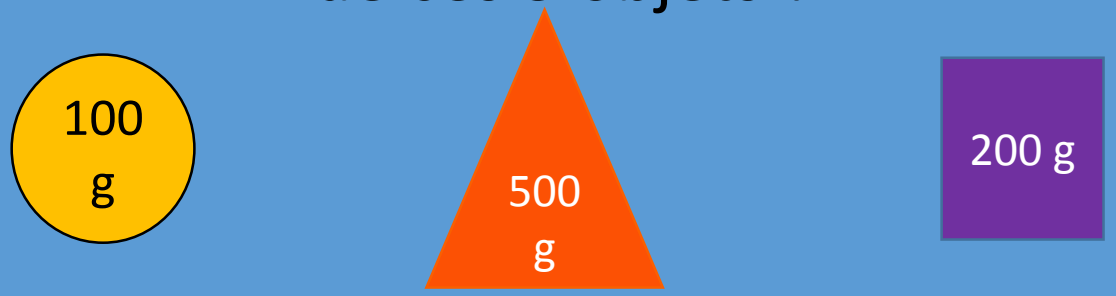

Quel est la masse de chacun de ces 3 objets ?

CLASSE CE2

Mesure de masse

Pesées avec les unités de masse

CHERCHER MODELISER REPRESENTER RAISONNER CALCULER COMMUNIQUER

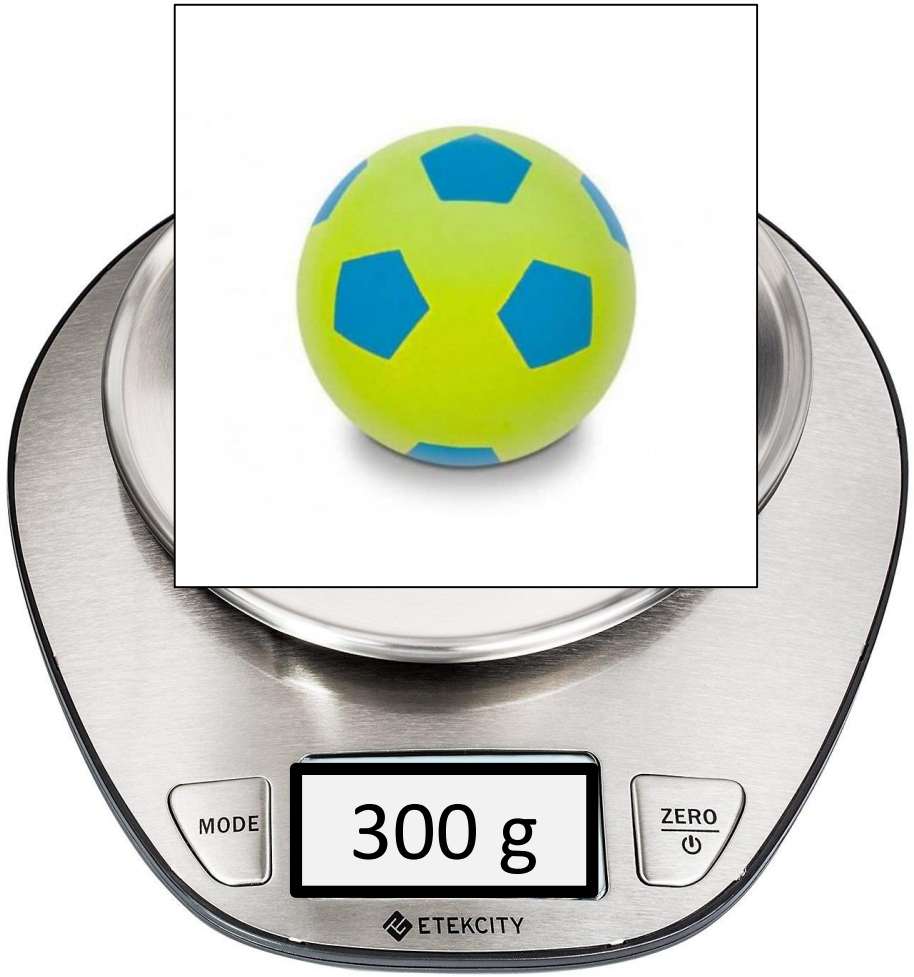

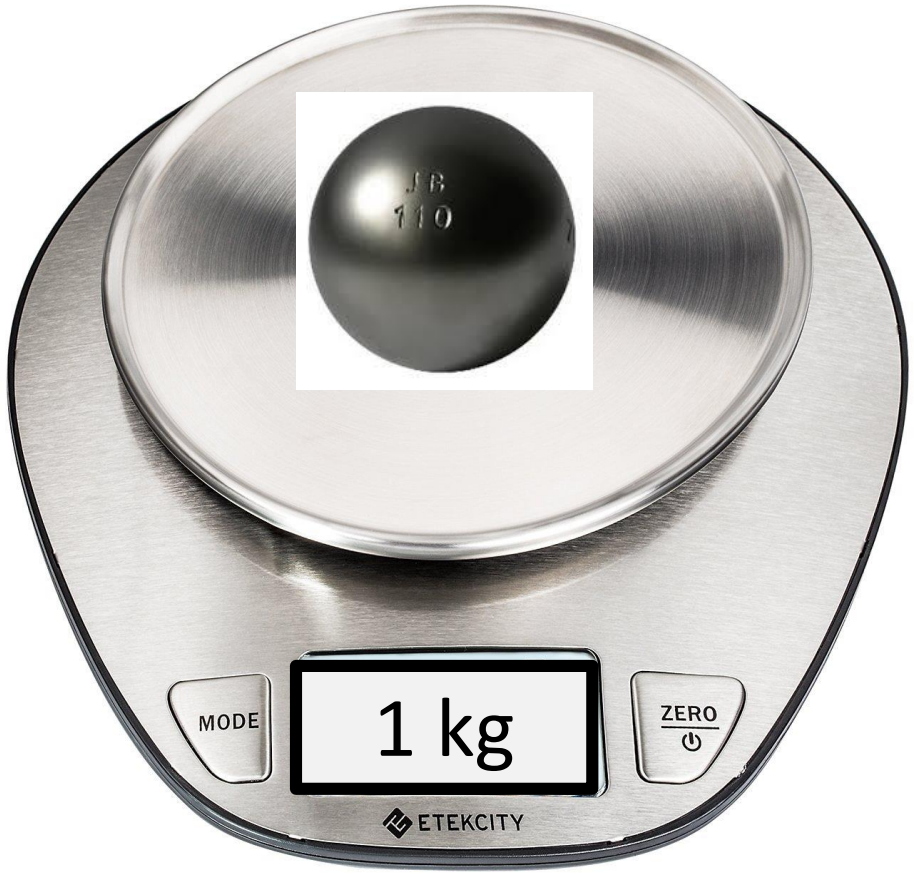

Quel est la masse du ballon ?

Le ballon pèse 300 g.

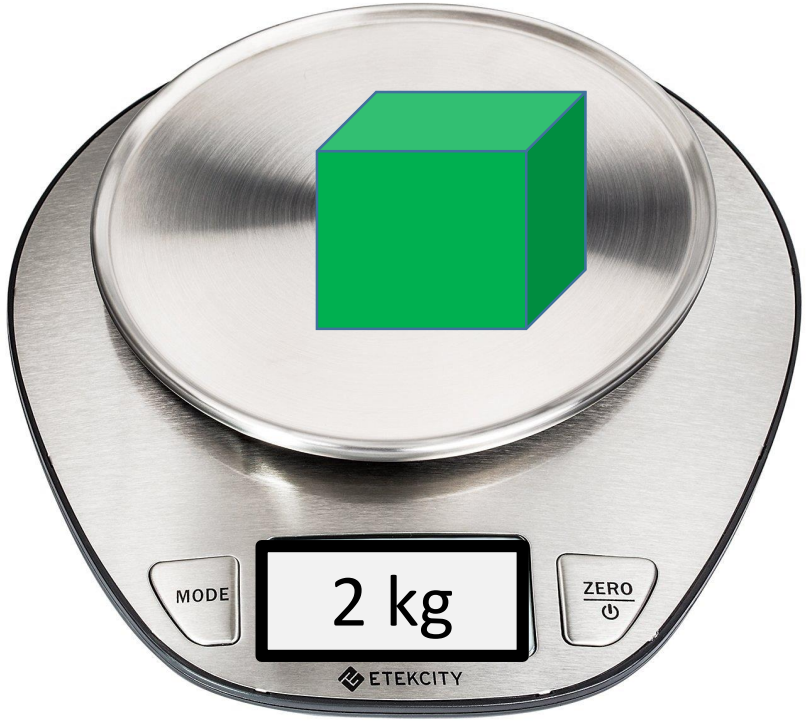

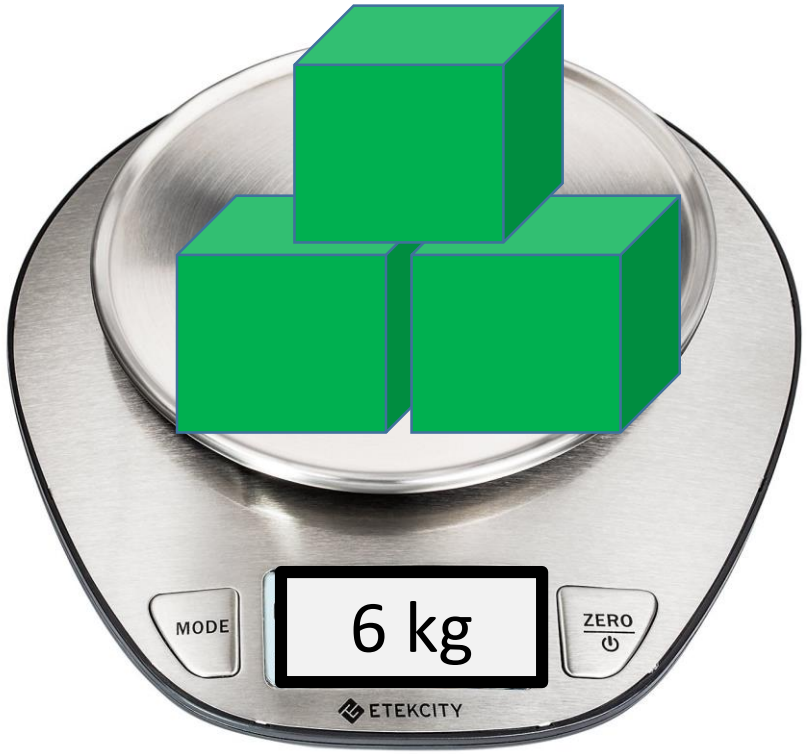

Quel est la masse de la boule ?

La boule pèse 1 kg.

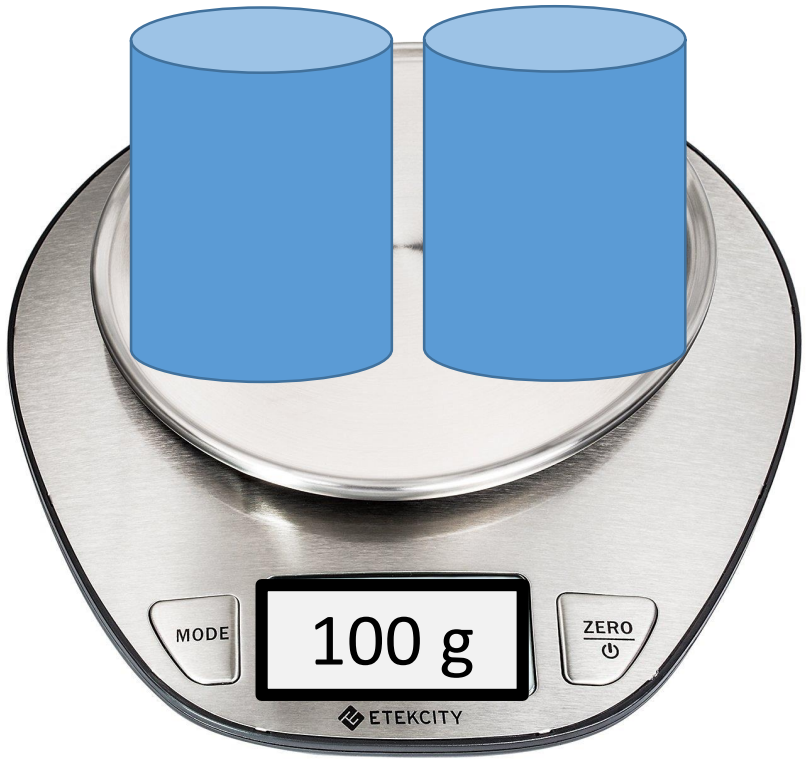

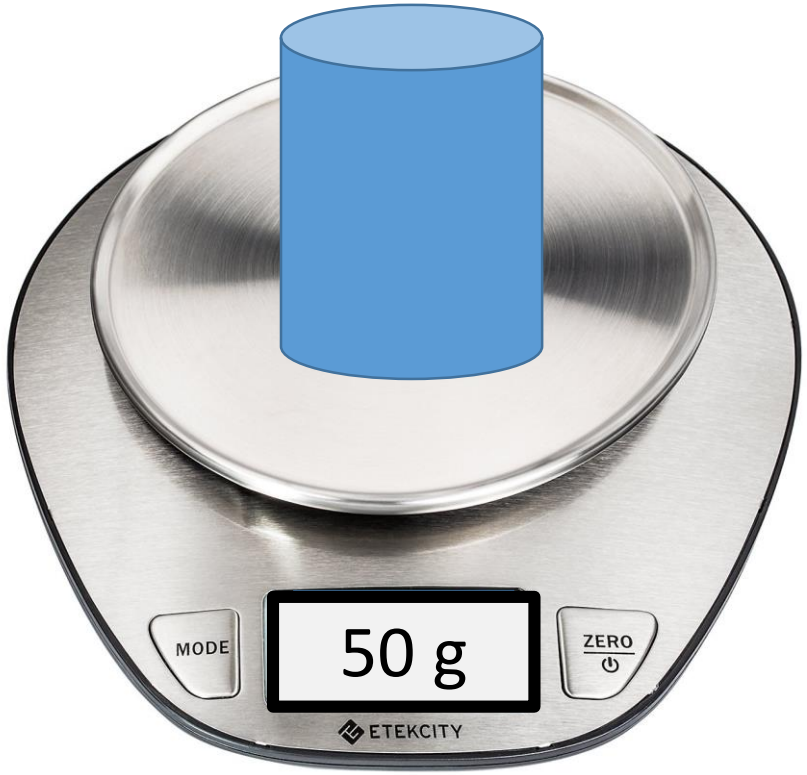

Quel est la masse en kg de 3 cubes ?

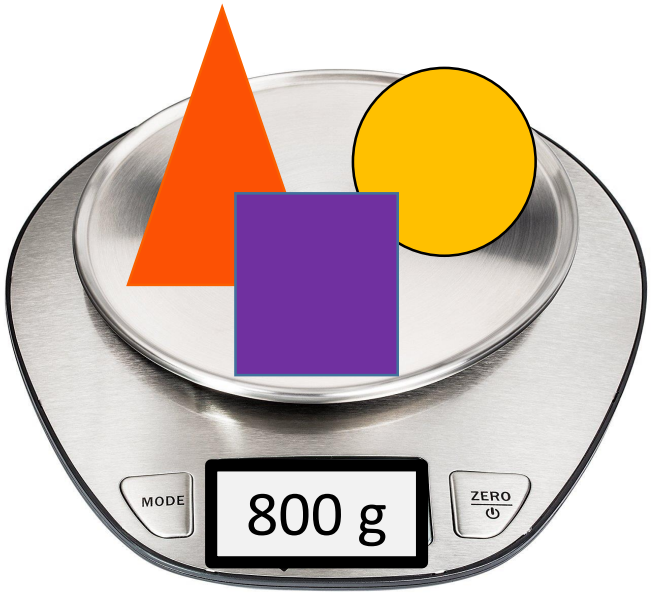

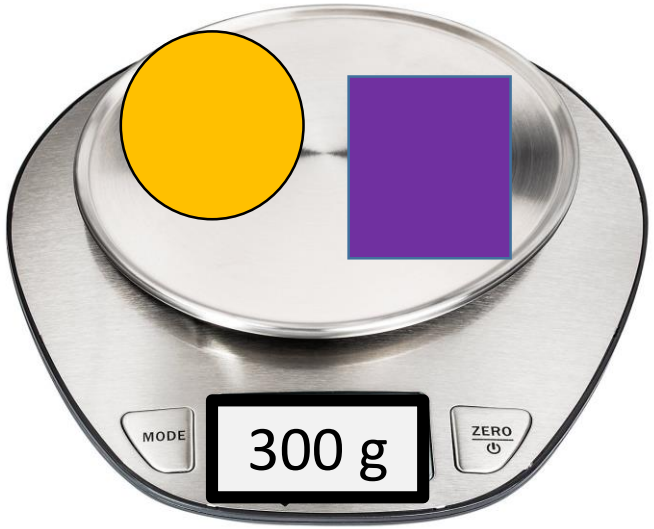

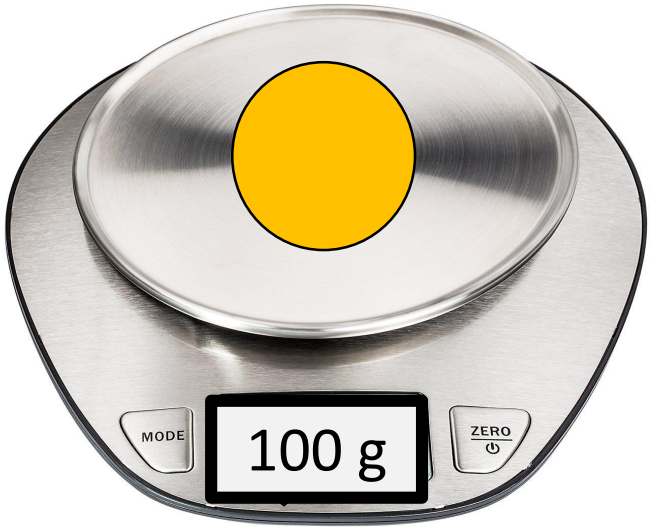

Quel est la masse d’un cylindre ?

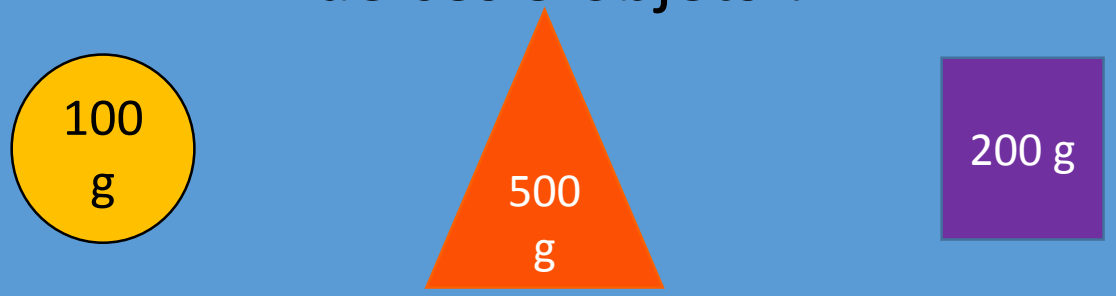

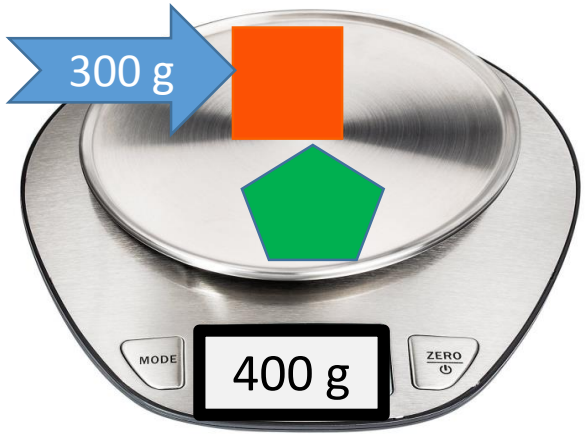

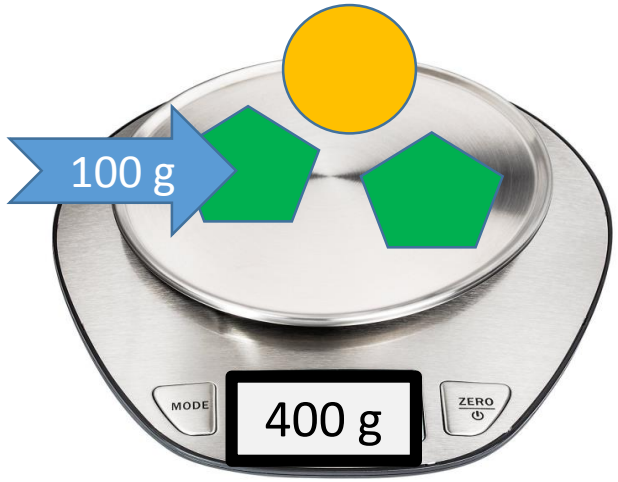

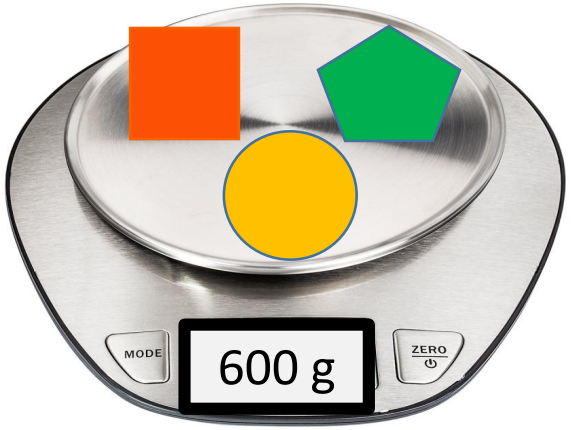

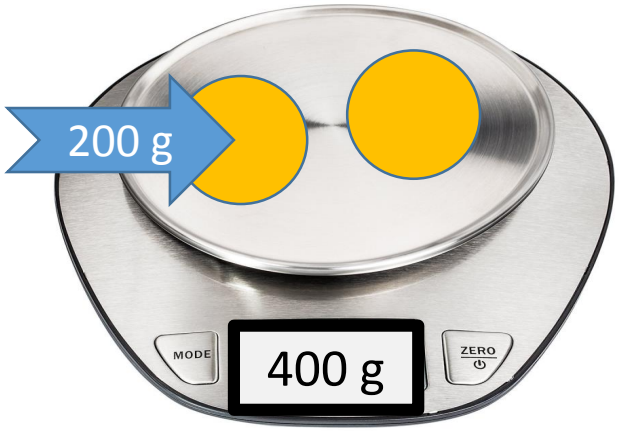

Quel est la masse de chacun de ces 3 objets ?

Est-ce possible ?

OUI