Chapitre 1 : Symétrie centrale - Construction

Exercice 1 :

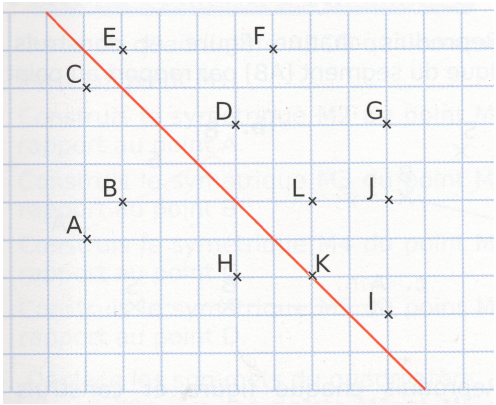

Sur la figure ci-dessous, cite les couples de points symétriques par rapport à la droite tracée.

Complète cette figure pour que chaque point ait un symétrique.

Exercice 2

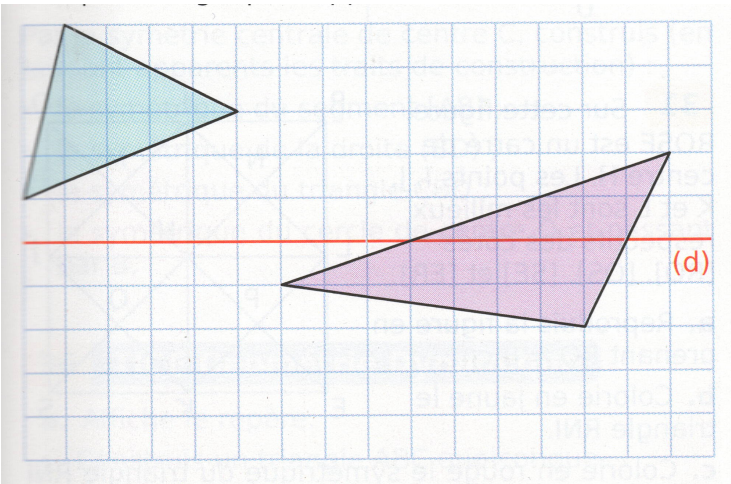

: Sur la figure ci-dessous, trace le symétrique de chaque triangle par rapport à la droite (d)

*Exercice 3

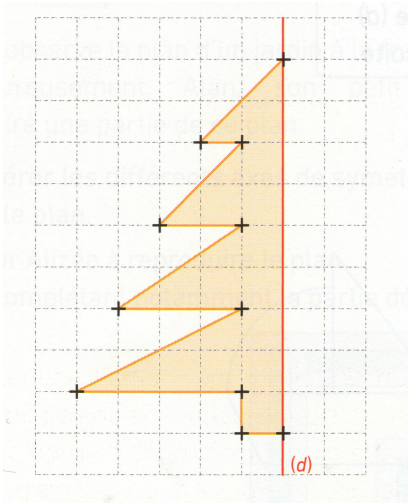

: Reproduire la figure ci-dessous et construire son symétrique par rapport à (d) :*

Exercice 4:

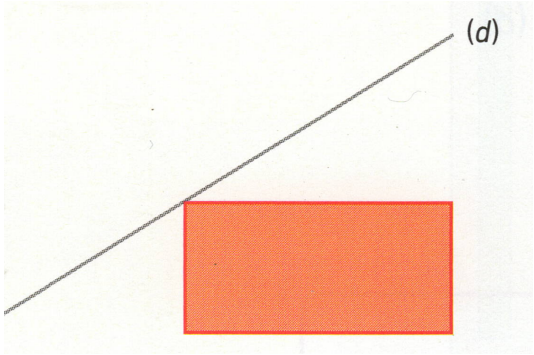

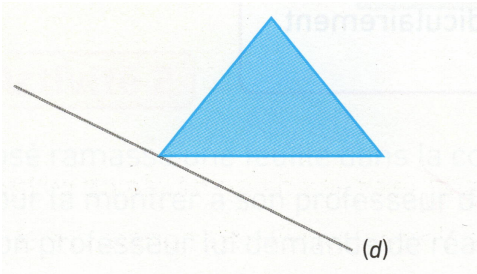

Tracer le symétrique de chacune des figures suivantes :

Exercice 5

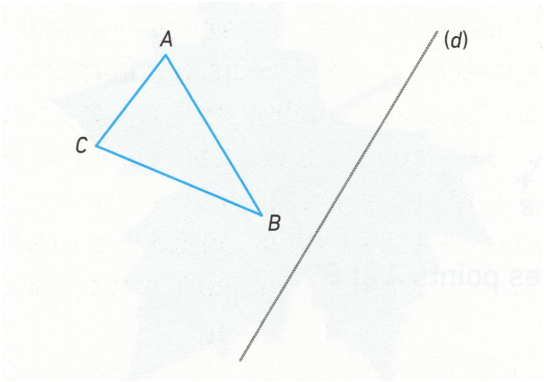

: Construire le symétrique du triangle ABC par rapport à la droite (d).

Exercice 6 : Tracer un segment [MN] de 4,6 cm. Construire la médiatrice de [MN].

Exercice 7 :

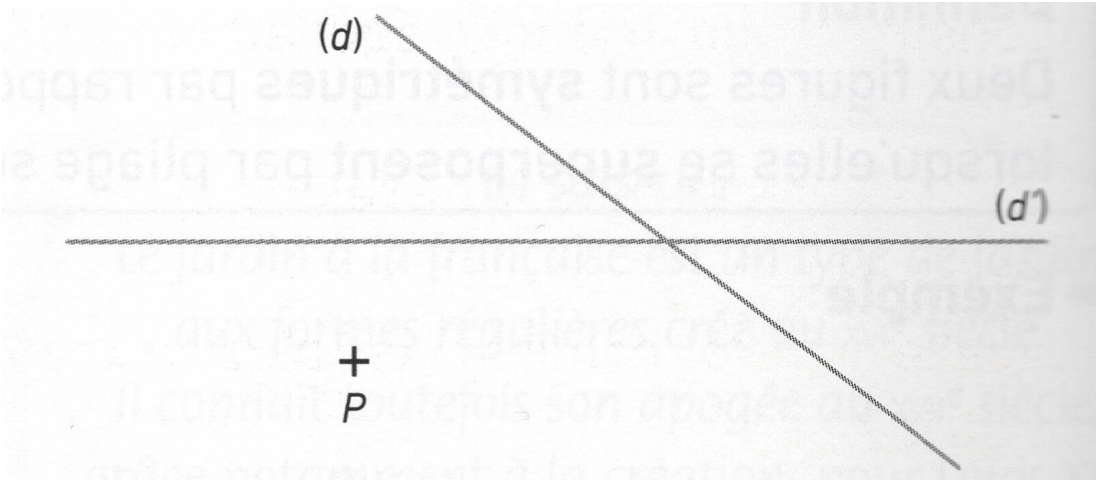

Sur la figure ci-dessous :

- Construire le point U tel que(d) soit la médiatrice du segment [PU]
- Construire le point M tel que (d') soit la médiatrice de [PM]

Exercice 8 :

- Construire un carré EFGH de 4 cm de côté.
- Placer I, milieu de [EF].
- Construire le symétrique de EFGH par rapport à la droite (GI).

*Exercice 9

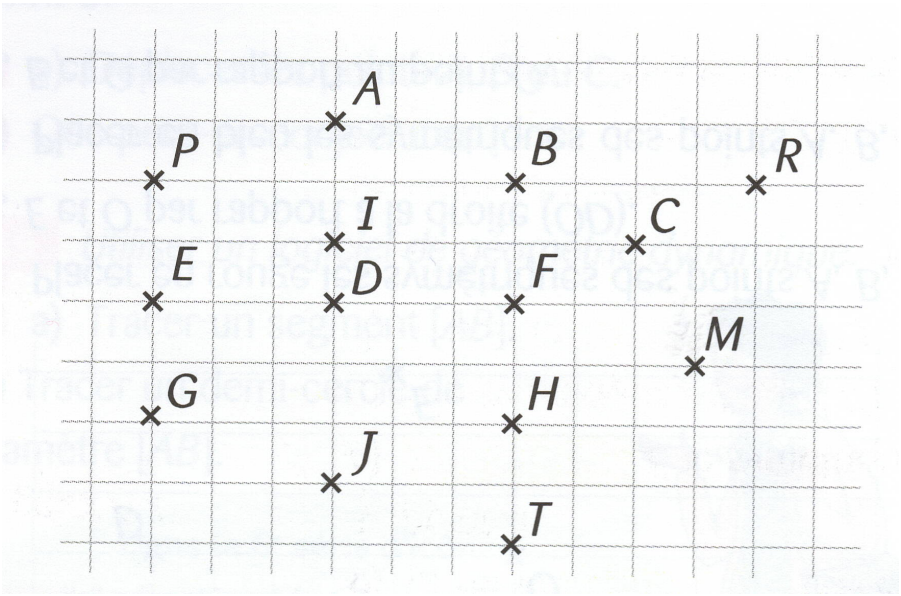

: On considère la figure ci-dessous :*

Quel est le symétrique du point F par rapport au point :

D ?

H ?

F ?

C ?

I ?

Quel est le symétrique par rapport au point D du point :

J ?

E ?

G ?

D ?

P ?

Les points I et M sont symétriques par rapport à un point. Lequel ?

***Exercice 10**

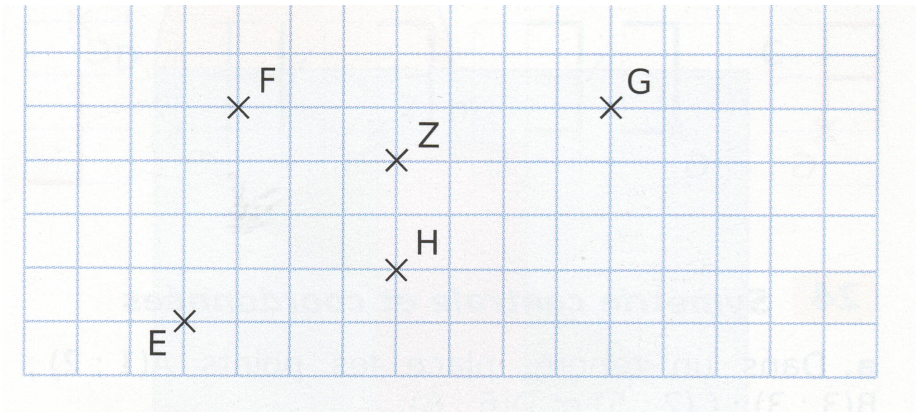

: Reproduire la figure ci-dessous et construire les points E', F', G' et H', symétriques respectifs de E, F, G et H par rapport au point Z.*

***Exercice 11**

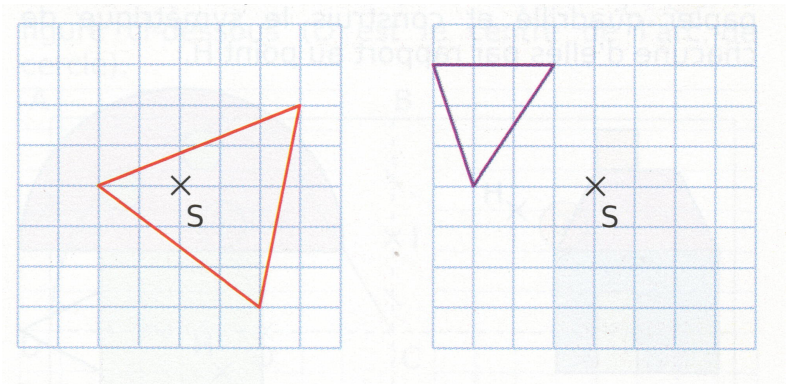

: Dans chaque cas ci-dessous, reproduire le triangle, le point S, puis le symétrique du triangle par rapport au point S.*

***Exercice 12**

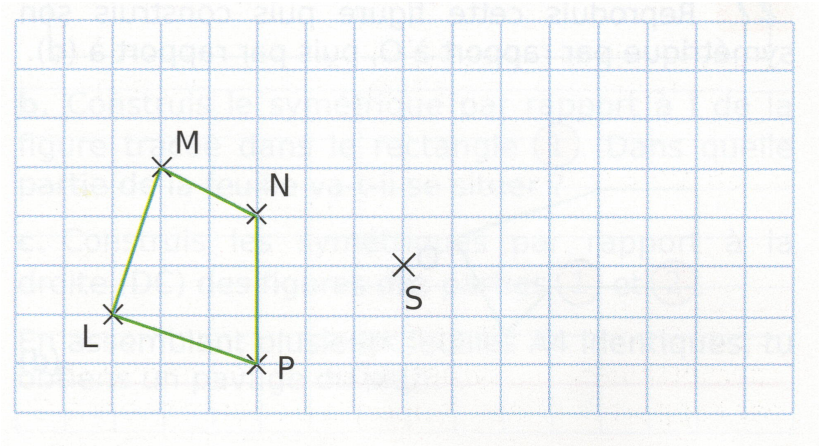

: Reproduire le quadrilatère suivant puis construire son symétrique par rapport au point S.*

***Exercice 13**

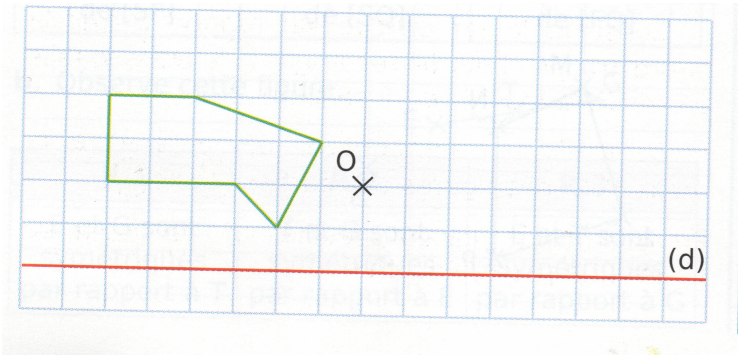

: Reproduire cette figure puis construire son symétrique par rapport au point O, puis par rapport à la droite (d).*

Exercice 14 :

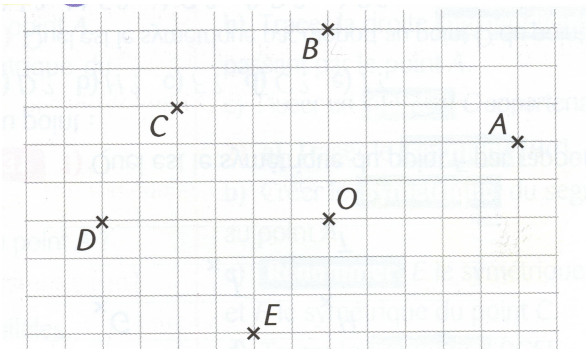

- Reproduire la figure ci-dessous.
- Placer en rouge les symétriques des points A, B, C, D, E et O par rapport à la droite (OD).
- Placer en vert les symétriques des points A, B, C, D, E et O par rapport au point O.

*Exercice 15

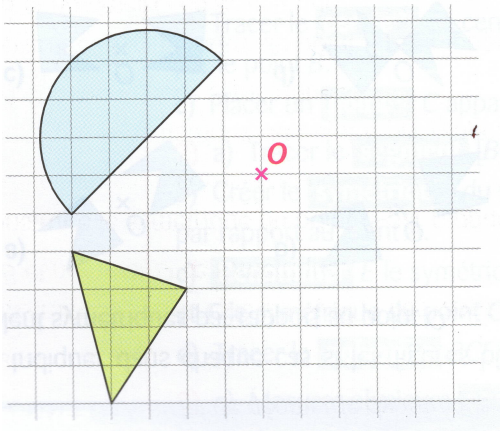

: Reproduire la figure ci-dessous et construire leur symétrique par rapport au point O.*

*Exercice 16

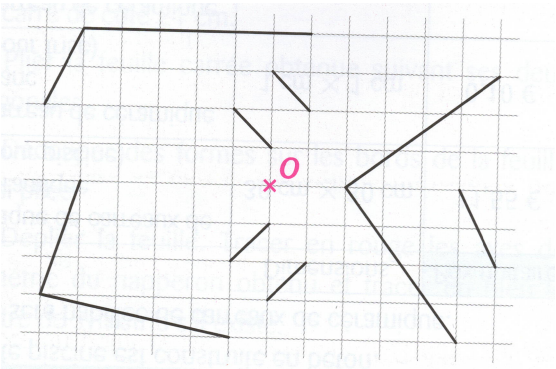

: Reproduire la figure ci-dessous.*

Compléter la figure pour que le point O soit un centre de symétrie de la figure obtenue.

Exercice 17 :

A) Tracer un triangle quelconque RST.
B) Placer un point P situé à l'extérieur de ce triangle.
C) Construire le symétrique R'S'T' du triangle RST par rapport au point P.

Exercice 18 :

A) Construire un triangle équilatéral TUR de côté 4 cm.
B) Placer un point S situé à l'intérieur de ce triangle.
C) Construire le symétrique du triangle TUR par rapport au point S.

Exercice 19 :

- Construire un triangle MOI tel que : MO = 4 cm, OI = 3 cm et MI = 5 cm.
- Construire en bleu le symétrique du triangle MOI par rapport au point O.
- Construire en rouge le symétrique du triangle MOI par rapport au point I.

Exercice 20 :

A) Tracer un quadrilatère quelconque EFGH.
B) Placer un point P situé à l'extérieur de ce quadrilatère.
C) Construire le symétrique E'F'G'H' du quadrilatère EFGH par rapport au point P.

Exercice 21 :

a) Construire un carré EFGH de côté 4 cm.
b) Construire le symétrique du carré EFGH par rapport au point F.

Exercice 22 :

A) Construire un losange ABCD tel que AB = 3,5 cm et AC = 5 cm.
B) Placer un point I situé à l'intérieur du triangle ABC.
C) Construire le symétrique du losange ABCD par rapport au point I.

Exercice 23 :

A) Tracer un rectangle EFGH tel que EF = 7 cm et EH = 3 cm.
B) Placer le point J appartenant au segment [EF] tel que EJ = 4 cm.
C) Construire le symétrique du rectangle EFGH par rapport au point J.

Exercice 24 :

A) Construire un rectangle MNOP tel que PO = 6 cm et NO = 4 cm.
B) Placer le point K appartenant au segment [MO] tel que KM = 3 cm.
C) Construire le symétrique du rectangle MNOP par rapport au point K.

Exercice 25 :

a) Tracer un quadrilatère quelconque RSTV et placer un point P à l'intérieur de ce quadrilatère.
b) Construire en bleu les symétriques des points P, R, S, T et V par rapport à la droite (TV).
c) Construire en vert les symétriques des points P, R, S, T, et V par rapport au point R.

Exercice 26 :

Tracer un cercle (C) de rayon 3 cm et placer un point A extérieur de ce cercle.
Construire le symétrique du cercle (C) par rapport au point A.

Exercice 27 :

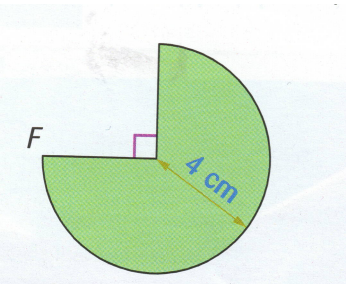

1. Reproduire en vraie grandeur la figure ci-dessous.
2. Construire le symétrique de cette figure par rapport au point F.