Chapitre 6 : Symétrie axiale – Constructions

Exercice 1

1)

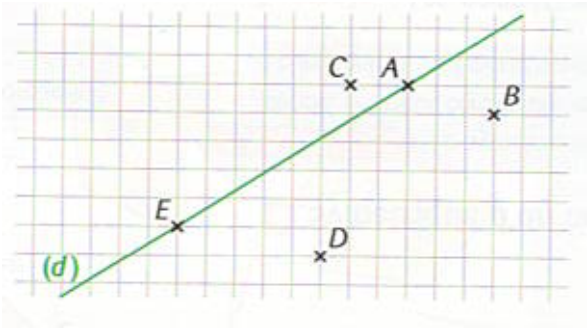

a) Reproduire la figure ci-dessous sur le quadrillage.

b) Construire le symétrique de chacun des points A,B,C,D et E par rapport à la droite (d)

2) Relier tous les points de la figure pour obtenir le dessin d'un poisson.

*Exercice 2

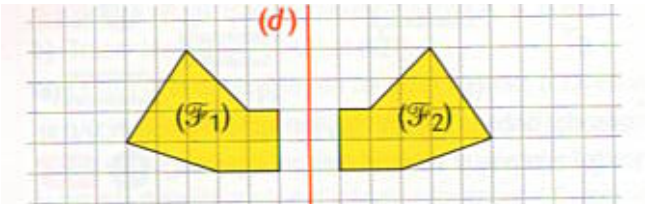

: En utilisant la figure ci-contre, compléter les phrases suivantes :*

- La figure ($\mathcal{F}_1$) est _____de la figure ($\mathcal{F}_2$) par rapport _____ _____.

- Les figures ($\mathcal{F}_1$) et ($\mathcal{F}_2$) sont _____.

- _____de la figure ($\mathcal{F}_2$) par _____ _____ à la droite (d) est la figure _____

*Exercice 3

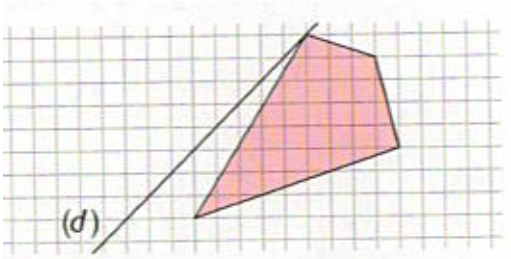

: Reproduire la figure puis tracer son symétrique par rapport à la droite (d)*

Exercice 4

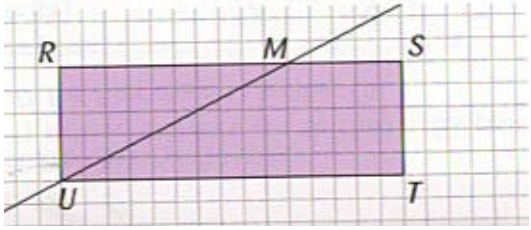

: Reproduire la figure puis tracer son symétrique par rapport à la droite (d)

Exercice 5

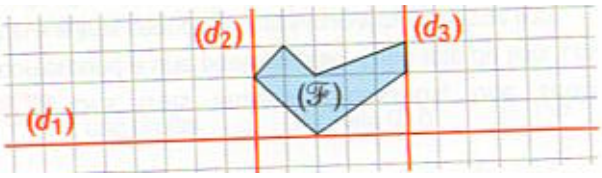

1) Sur le quadrillage, reproduire la figure suivante
2) Construire le symétrique de la figure ($\mathcal{F}$) par rapport à la droite (d_2)
3) Construire le symétrique de la figure ($\mathcal{F}$) par rapport à la droite (d_3)
4) a) Colorier en bleu les trois figures tracées.
   b) Construire le symétrique des figures bleues par rapport à la droite (d_1)

Exercice 6

1) Construire un triangle équilatéral ABC de côté 6 cm.
2) a) Tracer le symétrique $A_1B_1C_1$ du triangle ABC par rapport à la droite (AC).
   b) Tracer le symétrique $A_2B_2C_2$ du triangle ABC par rapport à la droite (AB).
   c) Contrôler que les points C_2, B_1 et A sont alignés.
3) Tracer le symétrique du quadrilatère C_2B_1CB par rapport à la droite (C_2B_1)

Exercice 7 :

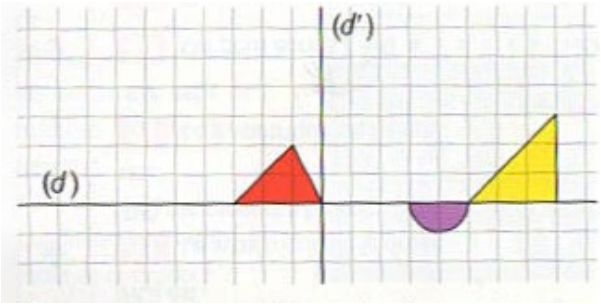

1) Sur le quadrillage, reproduire les figures et les droites du dessin.
2) Construire le symétrique de chaque figure par rapport à la droite (d).
3) Construire le symétrique de chaque figure tracée par rapport à la droite (d').

Exercice 8 : Pour chaque figure : Reproduire la figure puis la compléter pour que la droite (d) soit un axe de symétrie de la figure obtenue.

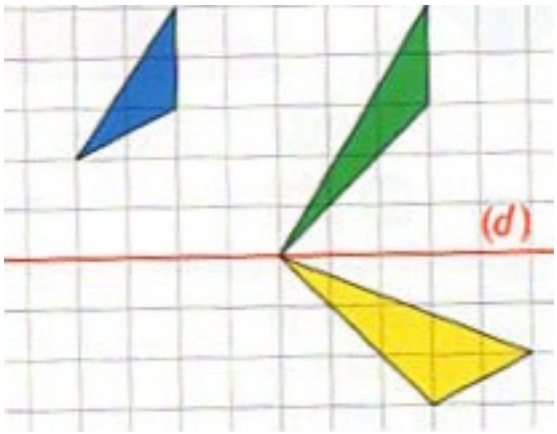

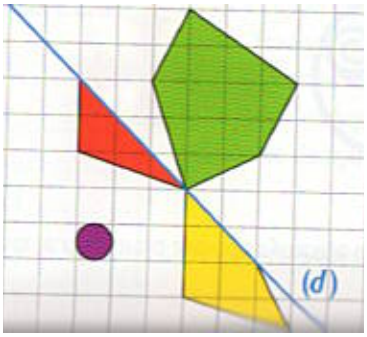
(d)

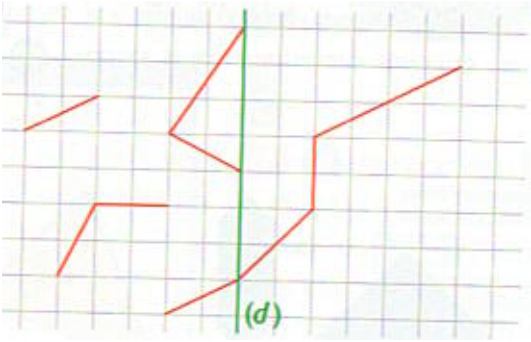
(d)